BARJE GORELJEK IN GOZD NA POKLJUKI

učni list

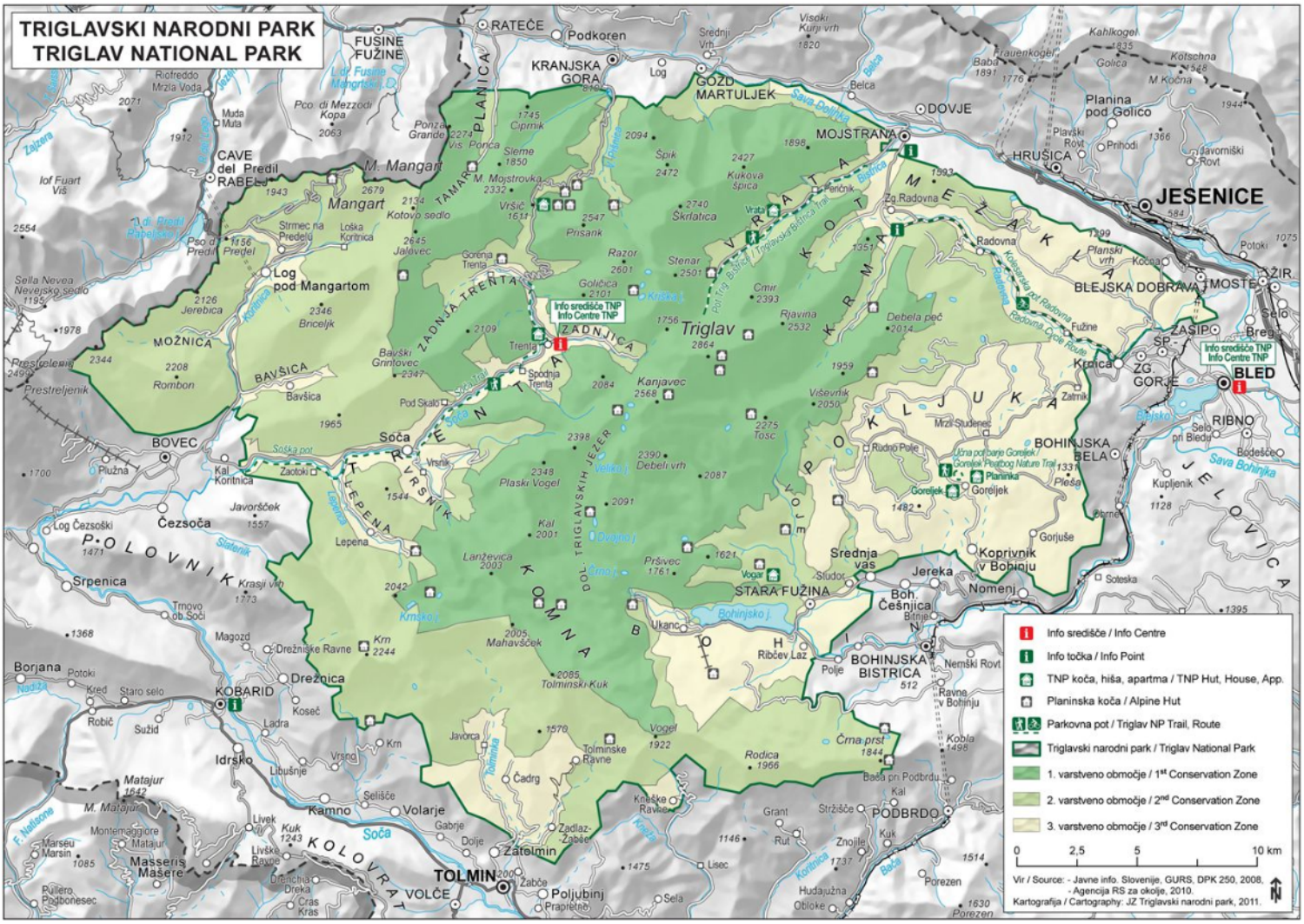

Na karti označi kateri del TNP smo obiskali!

Napiši nekaj pravil obnašanja v TNP!

_____

_____

_____

_____

_____

_____

Katerega leta je bil ustanovljen TNP?_____

Koliko narodnih parkov imamo v Sloveniji?_____

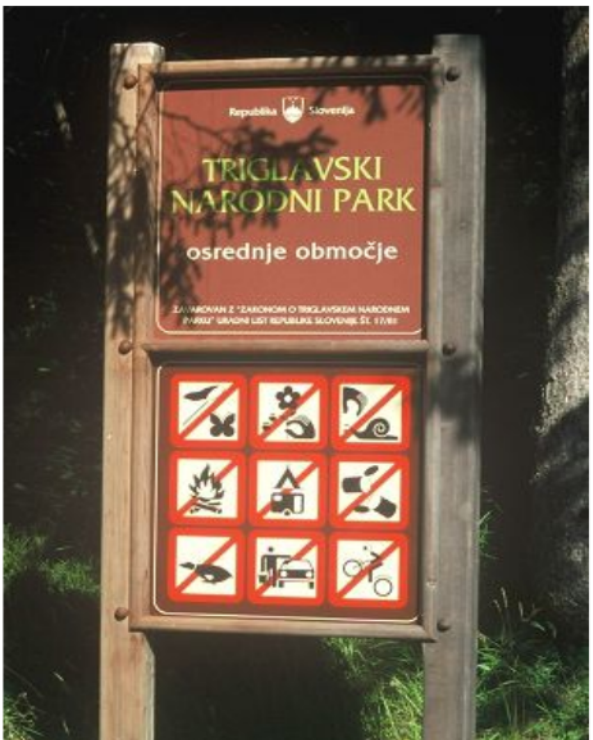

Kateri je osnovni cilj narodnih parkov po svetu?

Primerjaj šotno barje z gozdom okoli njega. Napiši razlike!

_____

_____

_____

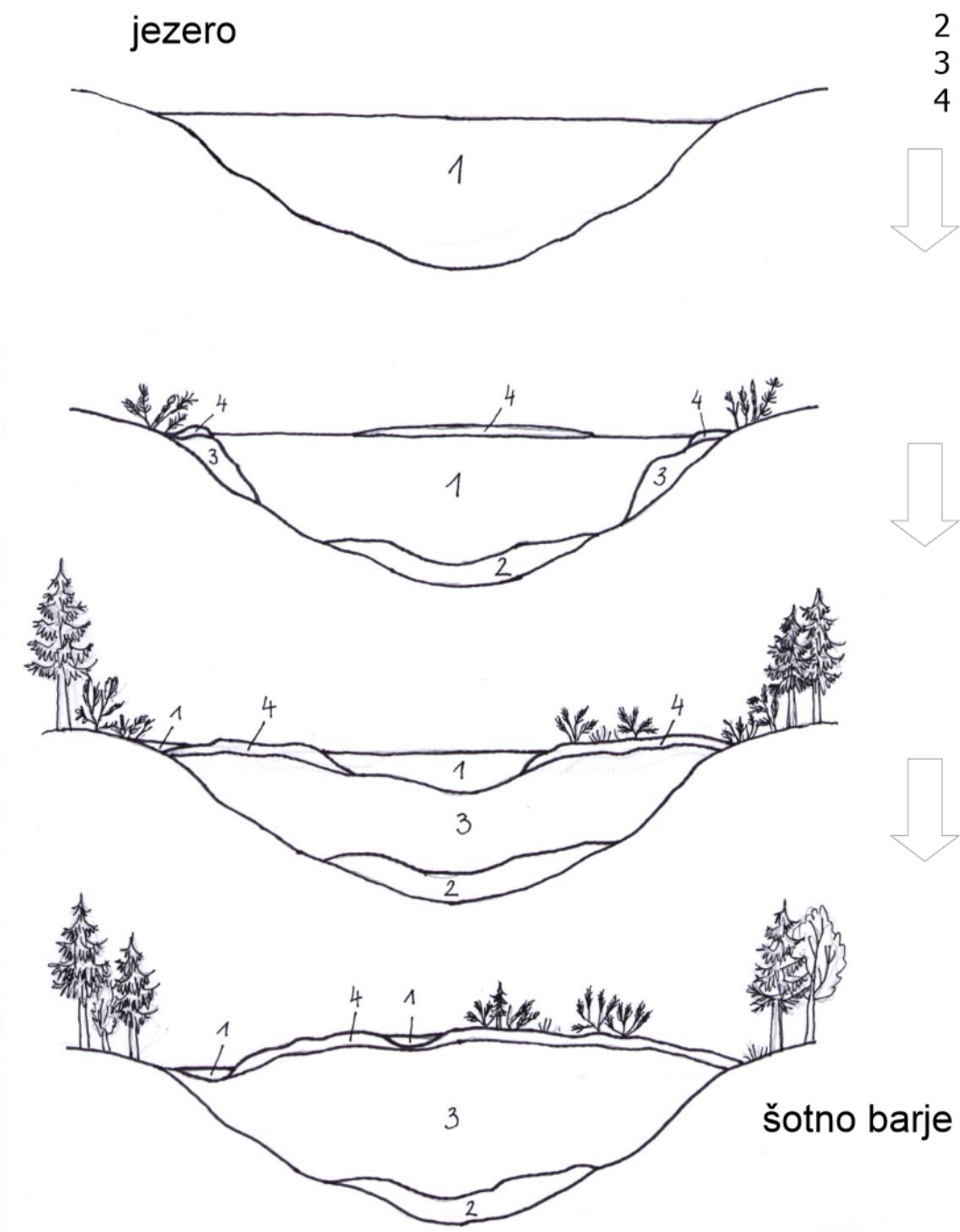

Kako je nastalo šotno barje? Pobarvaj!

1 – modra = voda
2 – črna (siva) = blato
3 – rjava = šota
4 – zelena = rastline (šotni mah)

Kje v Sloveniji je bilo nekoč večje šotno barje in kje so se šotna barja ohranila do danes?

_____

Na sliki je rastlinica, ki je na šotnem barju "kriva za vse". Katera rastlina je to?

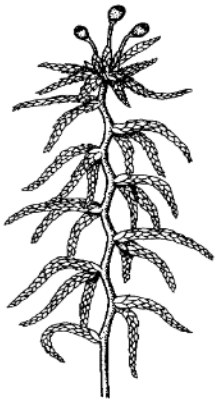

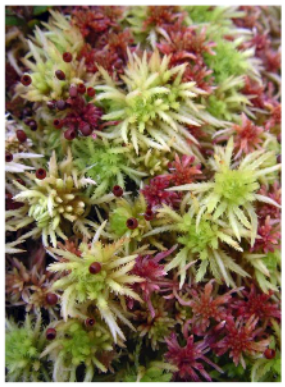

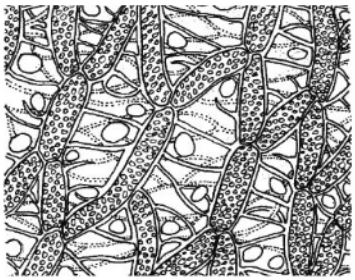

Poimenuj rastline na slikah!

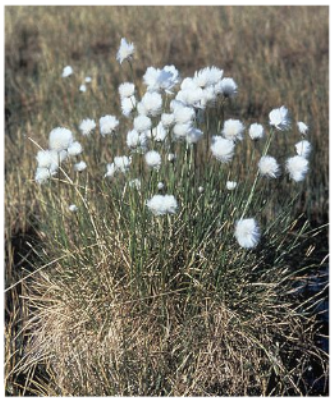

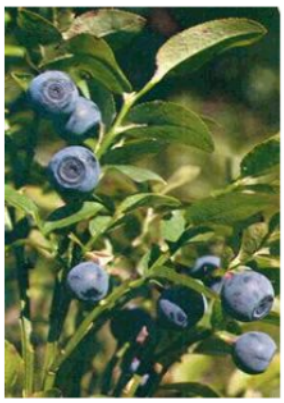

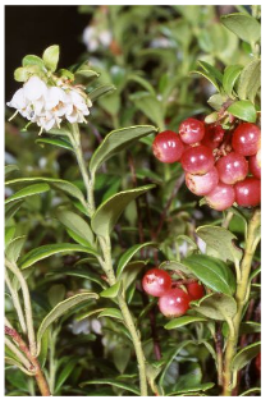

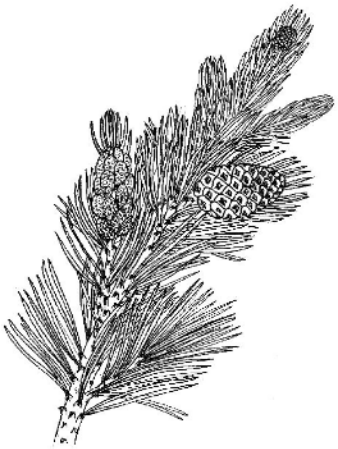

Živali na spodnjih slikah živijo tudi na barju. Poimenuj jih!

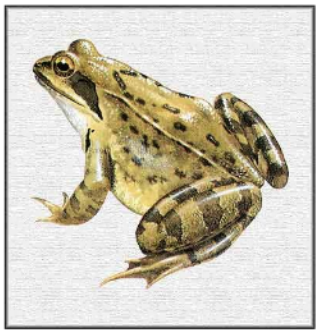

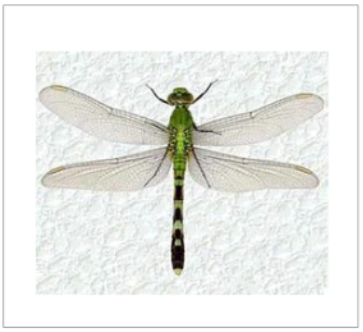

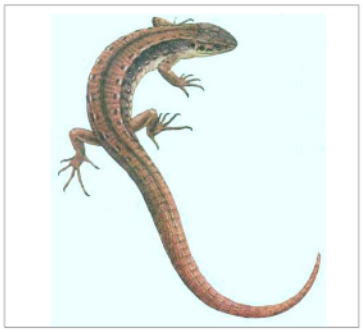

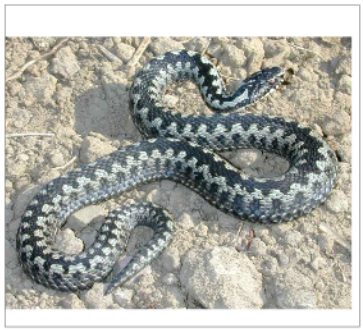

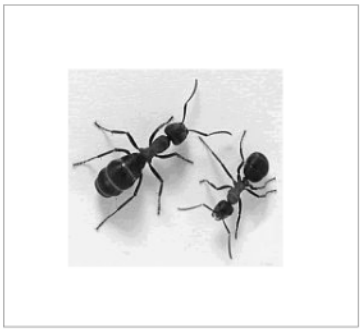

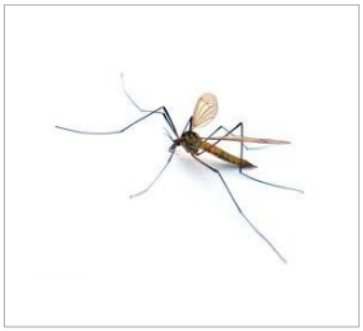

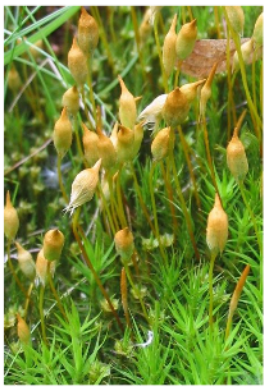

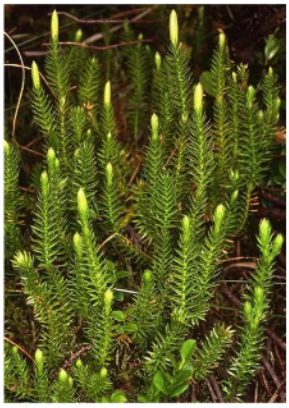

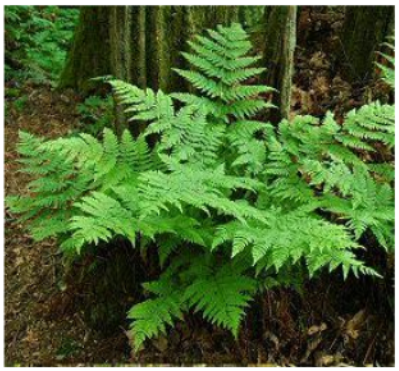

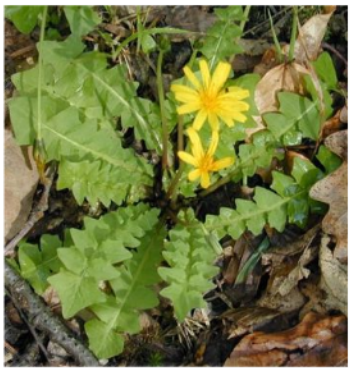

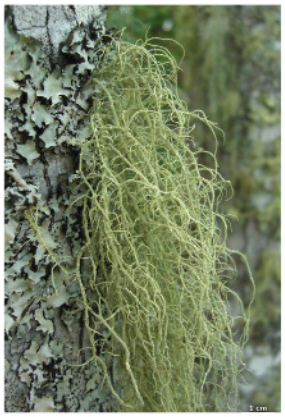

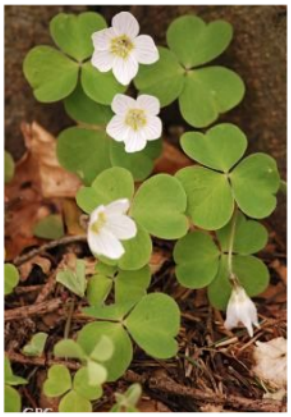

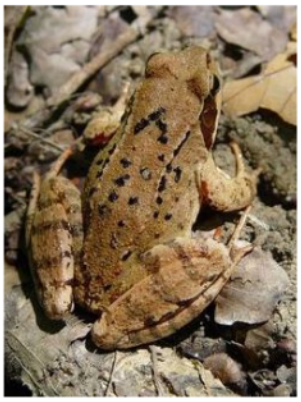

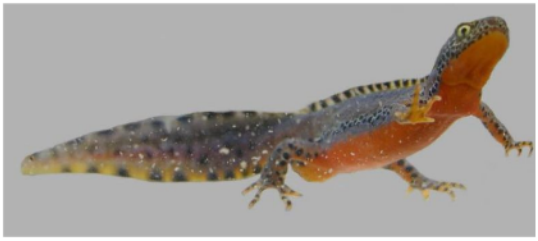

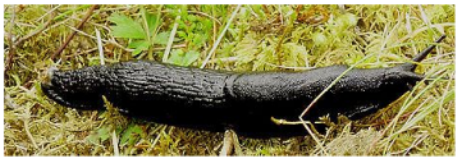

Na slikah je nekaj rastlin in živali, ki jih lahko srečaš v pokljuških gozdovih. Poimenuj jih!
Si jih opazil/a na poti skozi gozd?

H kateri mesojedi rastlini bo zaneslo komarja?

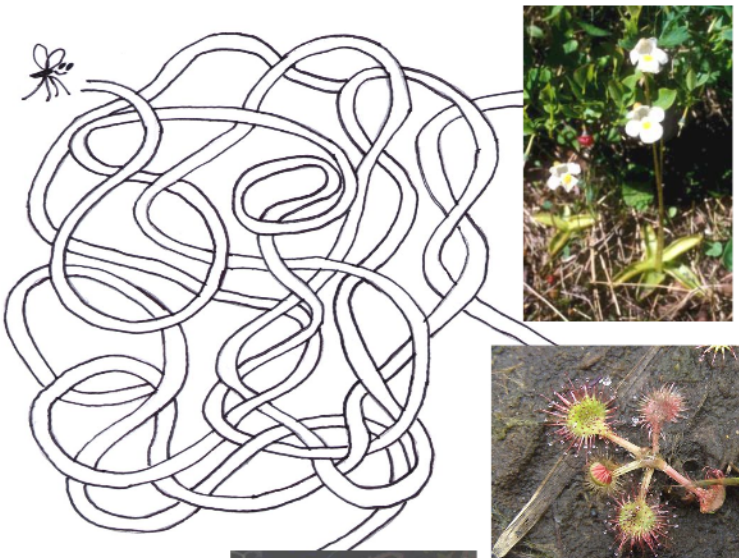

MASTNICA

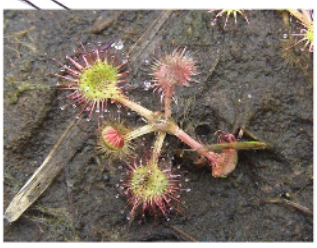

ROSIKA

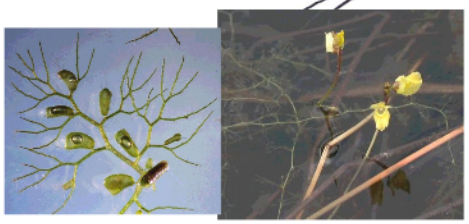

MEŠINKA